AB 6.1 Sinken – Schweben – Steigen - Schwimmen

Fülle die rechte Spalte der Tabelle aus.

	Auftriebskraft	Erdanziehungskraft	Was passiert?
a)	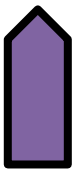	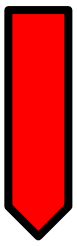	
b)	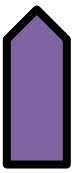	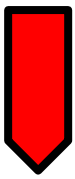	
c)	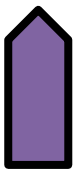	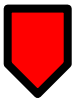	
d)	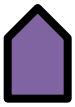	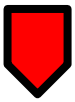	

Ordne zu:

Schweben _____

Schwimmen _____

Steigen _____

Sinken _____