AB 6.2 Lösungsblatt: Sinken – Schweben – Steigen - Schwimmen

Fülle die rechte Spalte der Tabelle aus. Was passiert mit dem U-Boot?

	Auftriebskraft	Erdanziehungskraft	Was passiert?
a)	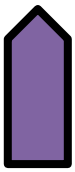	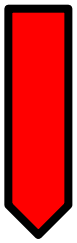	Das U-Boot sinkt
b)	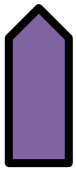	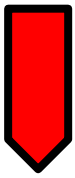	Das U-Boot schwebt
c)	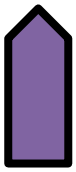	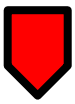	Das U-Boot steigt
d)	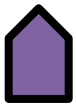	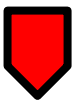	Das U-Boot schwimmt

Ordne zu:

Schweben ___b)___
Schwimmen ___d)___
Steigen ___c)___
Sinken ___a)___